Le coffret d'éclats de cacao

1. (Tous niveaux) Découpez le patron et construisez-le (hélas, vous ne pourrez pas comme moi déguster le contenu de la boîte originale, que j'avais achetée chez un grand chocolatier parisien)...

2.

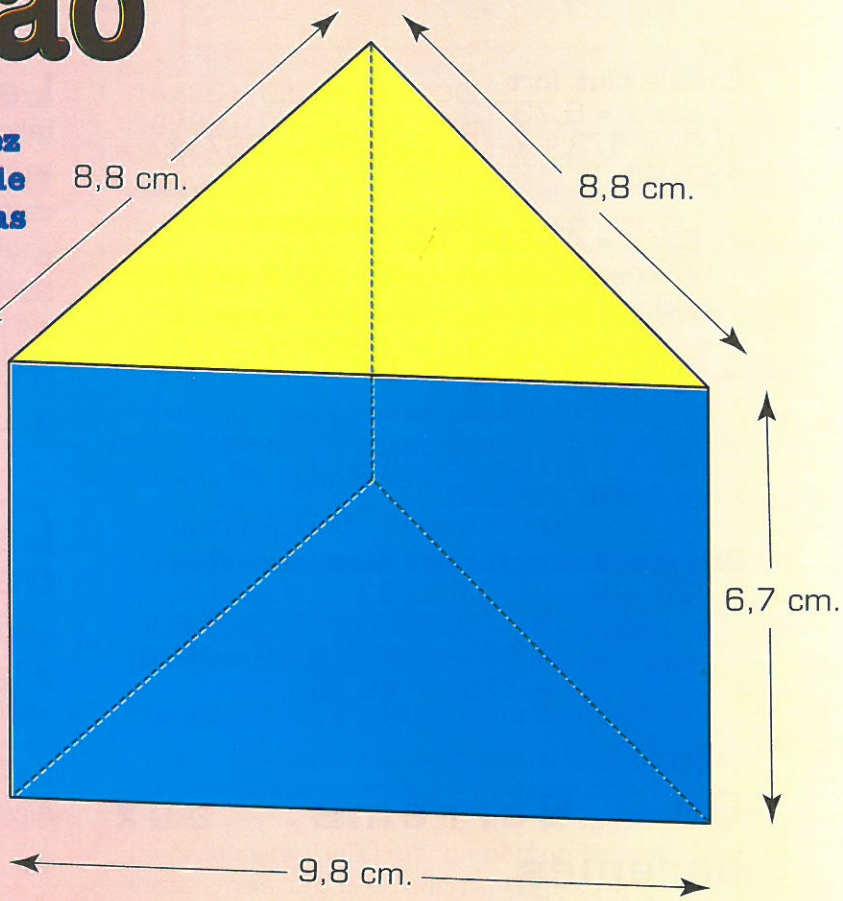

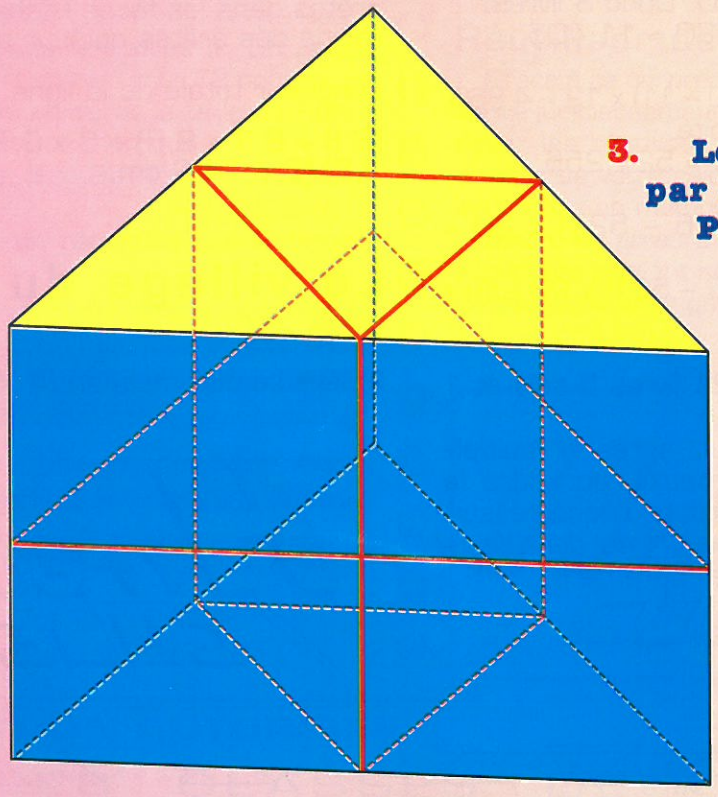

(à partir de la 4e) Saurez-vous calculer le volume de cette boîte (en arrondissant au cm³)? Utilisez les dimensions ci-contre, en remarquant qu'il s'agit d'un prisme droit dont la base est un triangle isocèle.

3. Les lignes rouges passent par les milieux des arêtes. Pourriez-vous trouver leur longueur totale ?

Hyper-Découpage

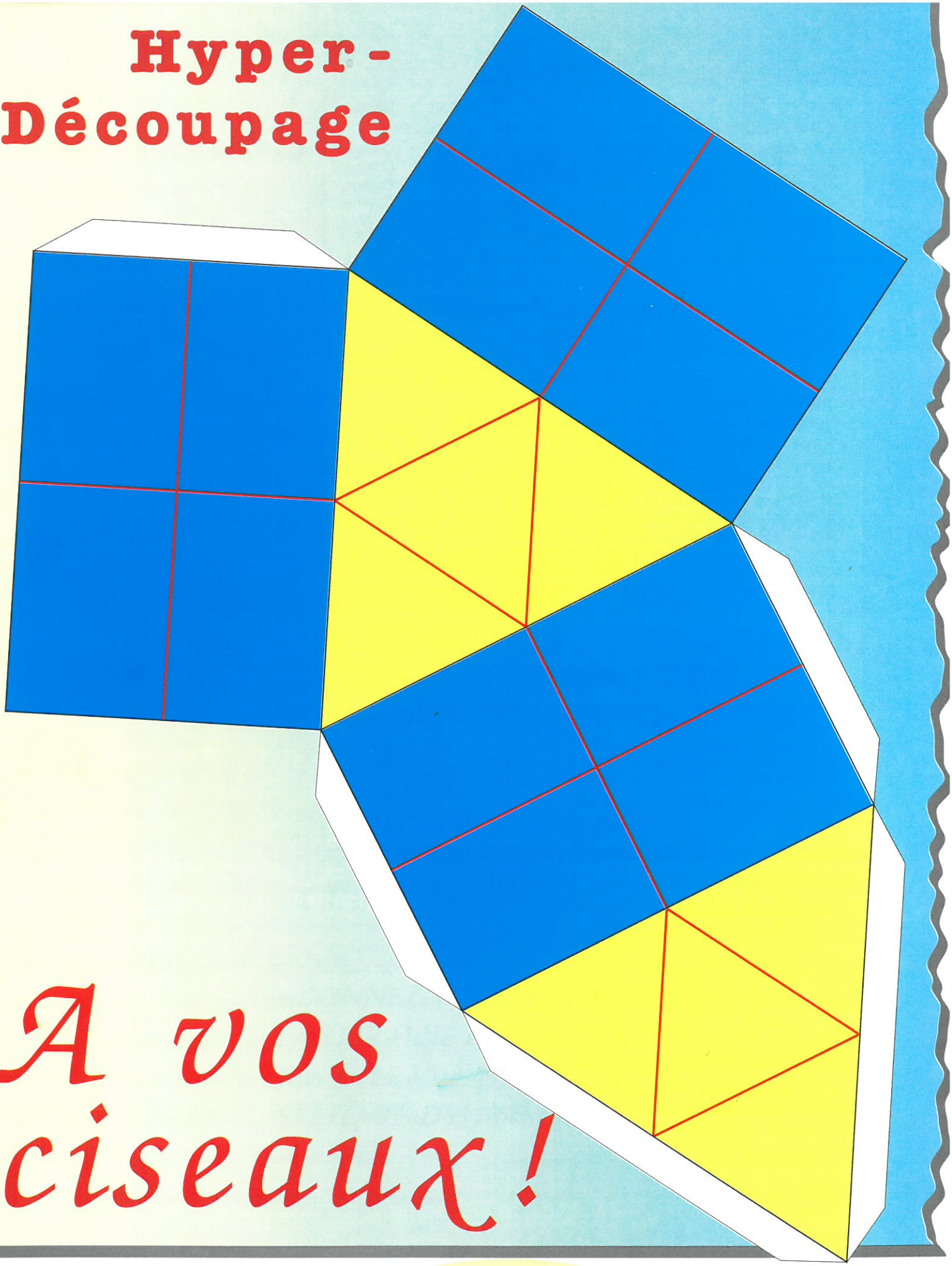

A vos ciseaux !

Dominique SOUDER